Exerciții de numărare

1.

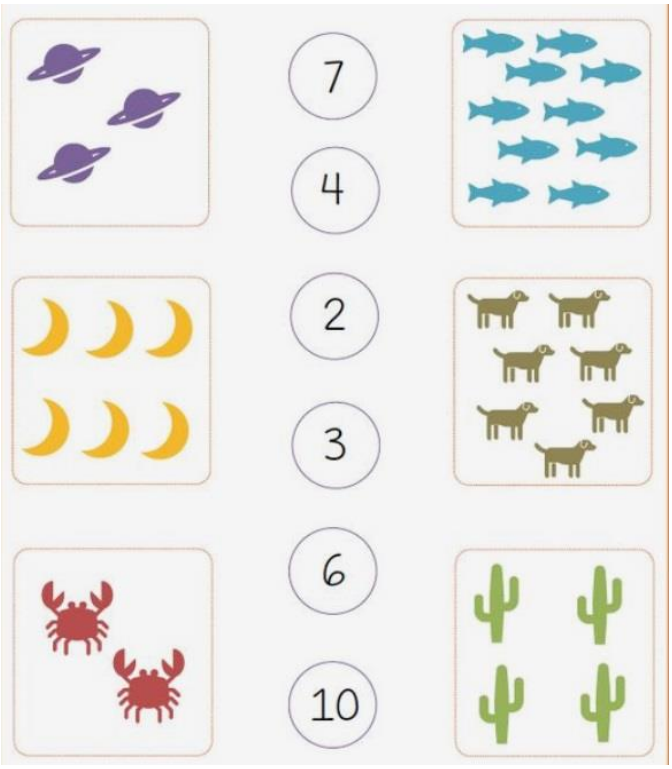

Numără și unește ce se potrivește:

2.

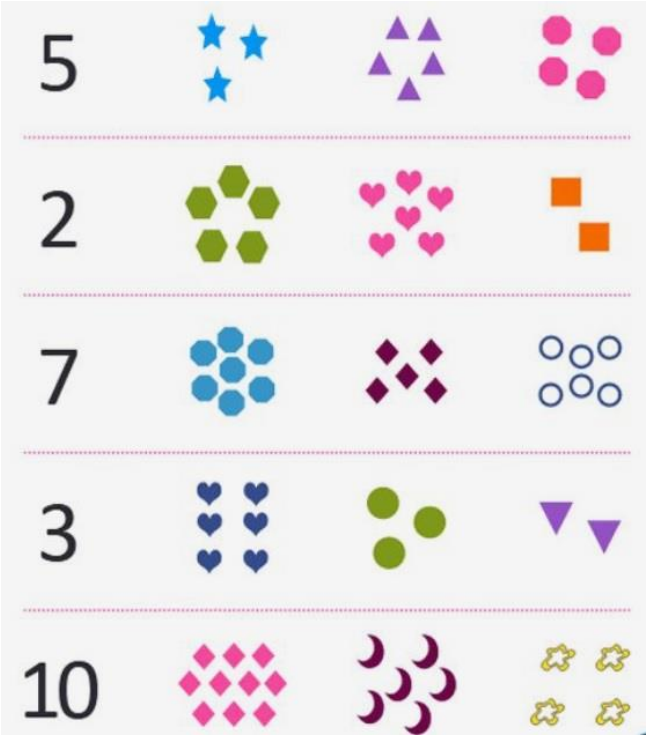

Alege mulțimea potrivită cifrei:

3.Numără și alege cifra potrivită fiecărei imagini:

a)

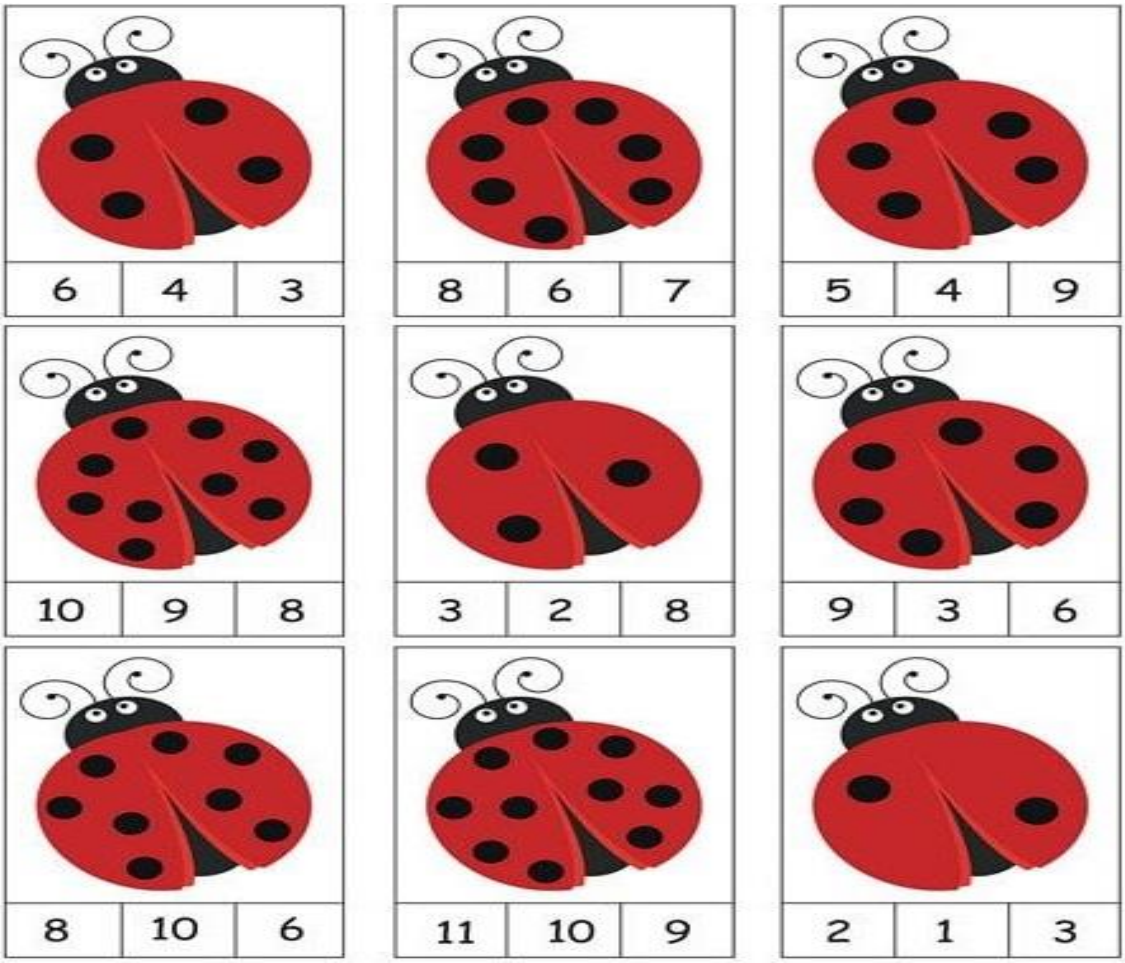

LIVEWORKSHEETS

b)

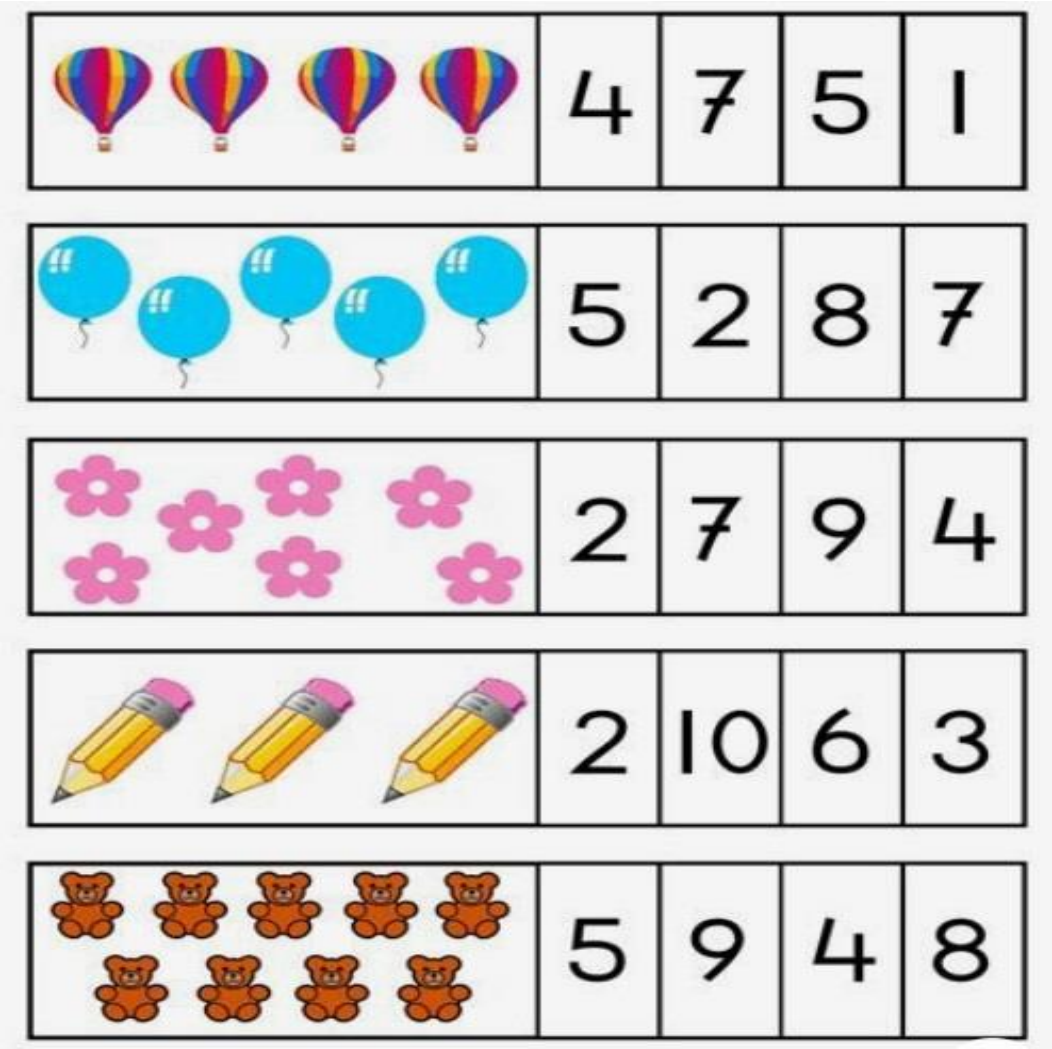

4)

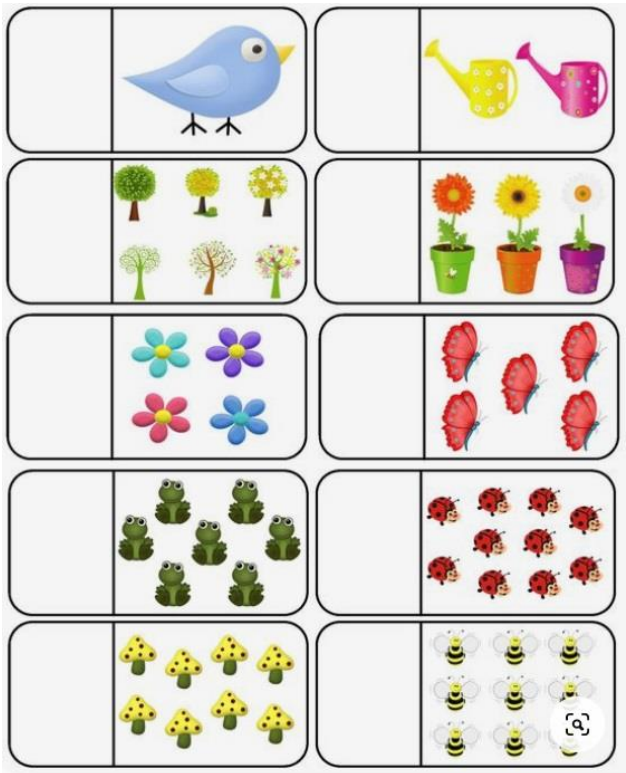

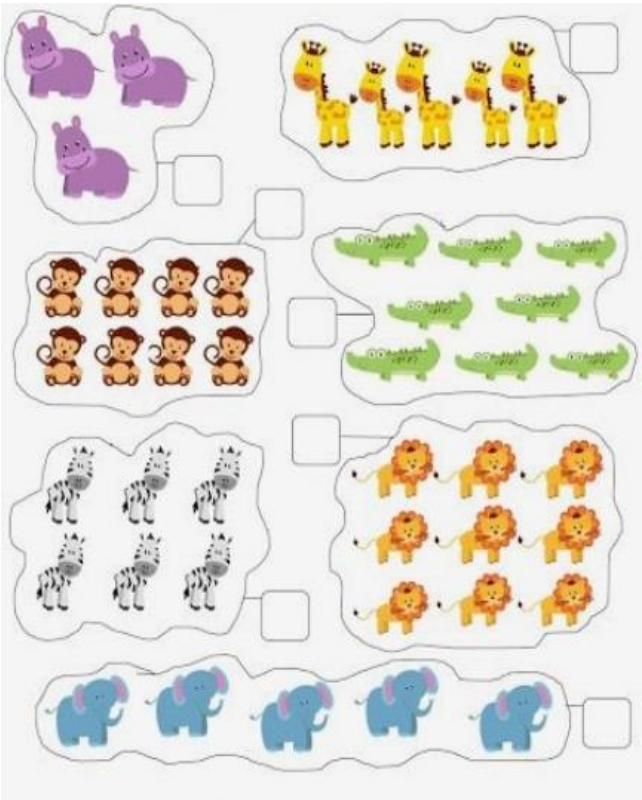

Numără ,apoi scrie cifra potrivită :

LIVEWORKSHEETS

5.Completează șirurile cu cifrele care lipsesc:

1		3	4		6	7	8		10
1	2		4	5		7	8	9	
	2	3		5	6	7		9	10
1		3	4		6	7		9	10

	9	8	7	6		4	3	2	
10	9		7	6	5		3		1
10		8	7		5	4		2	1
10	9	8	7		5		3	2	

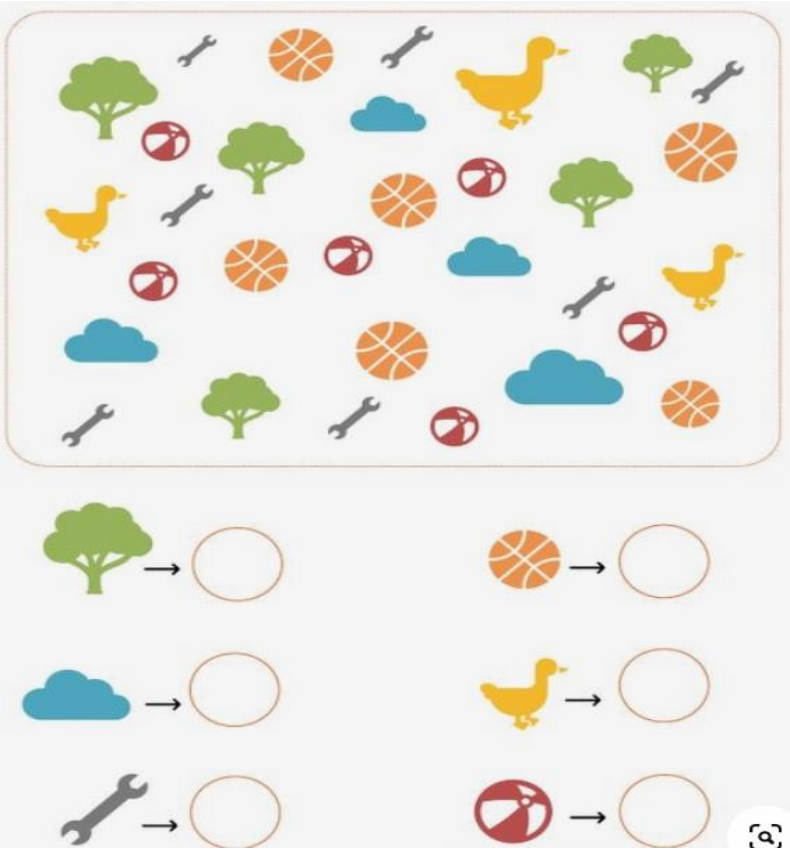

6. JOC:Numără elementele:

LIVEWORKSHEETS